お金の計算問題(25)

年　　月　　日

合計で何円になるでしょう？

①

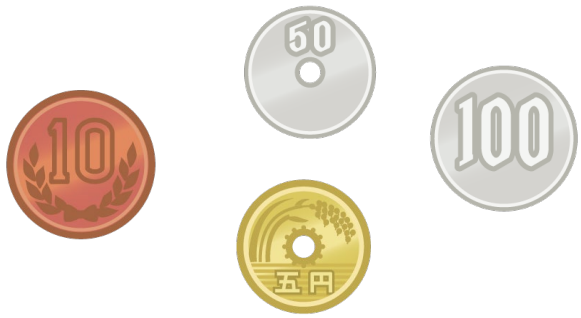

合計　　円

②

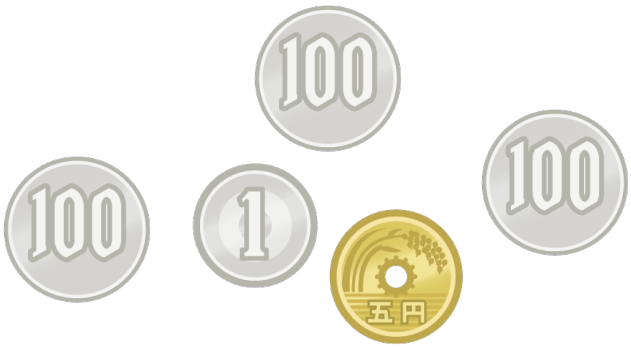

合計　　円

③

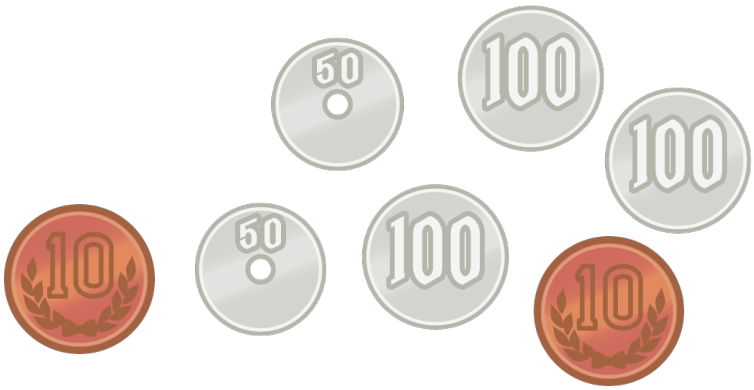

合計　　円

1日10分の介護負担軽減
レクシード
他の問題や無料の脳トレ動画も！
https://recseed.com/

お金の計算問題(25)

年　　月　　日

合計で何円になるでしょう？

①

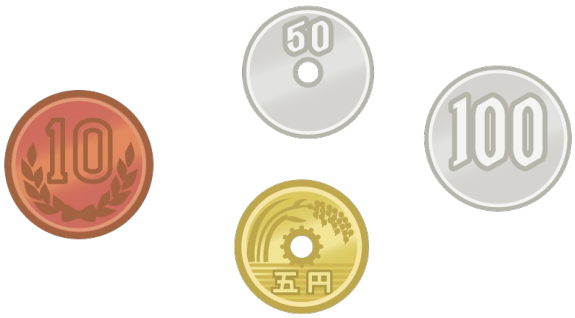

合計　165　円

②

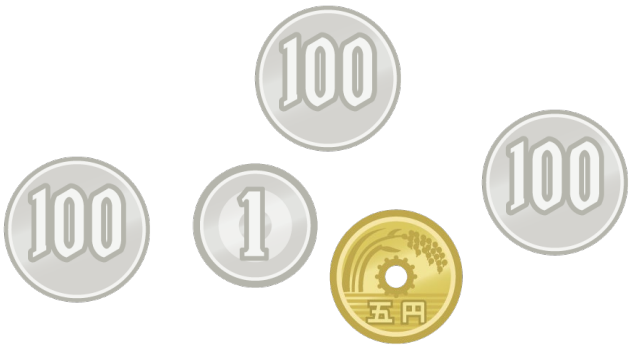

合計　306　円

③

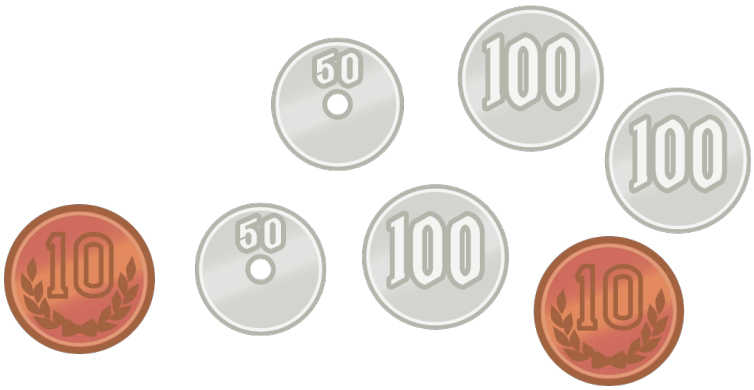

合計　420　円

1日10分の介護負担軽減
レクシード
他の問題や無料の脳トレ動画も！
https://recseed.com/